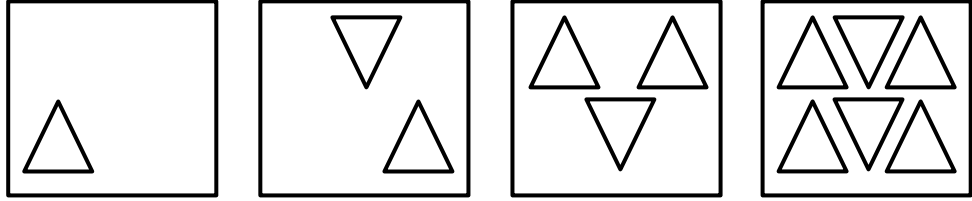
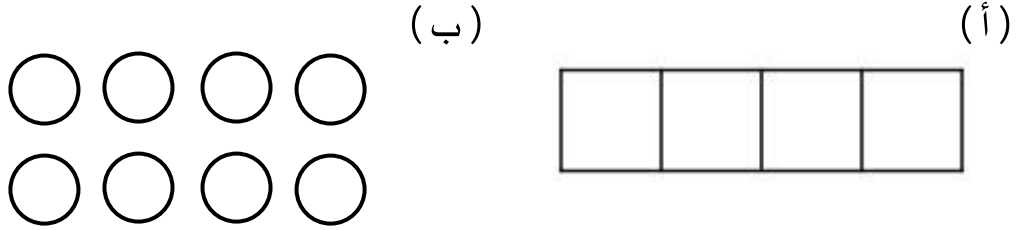



١) أكمل الرسم لتحصل على مجموعات متكافئة .



٢) لَوْن ما يمثِّل الربع .



٣) لَوْن ما يمثِّل النصف .



٤) لَوْن ما يمثِّل الثلث .

